COLEGIO PARROQUIAL DEL SANTO CURA DE ARS
GUIA DE TRABAJO AREA DE TECNOLOGÍA E INFORMÁTICA
PRIMER PERIODO

PRIMERO 1

1. Escribe el nombre del Sistema Operativo según corresponda la imagen

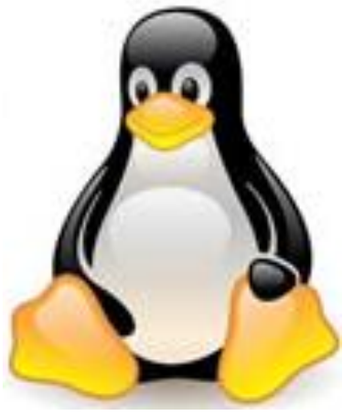	
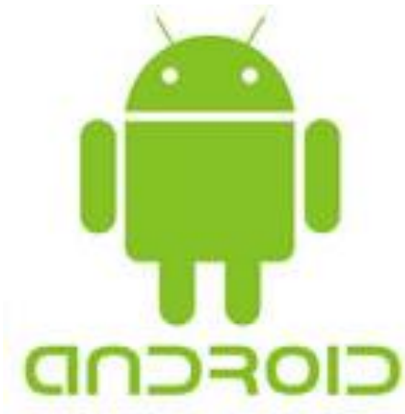	
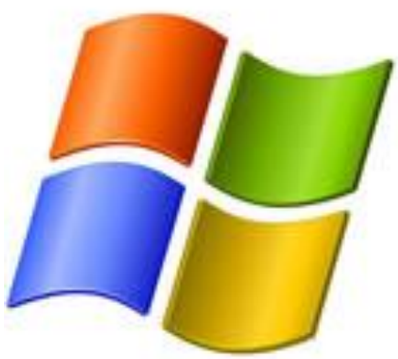	
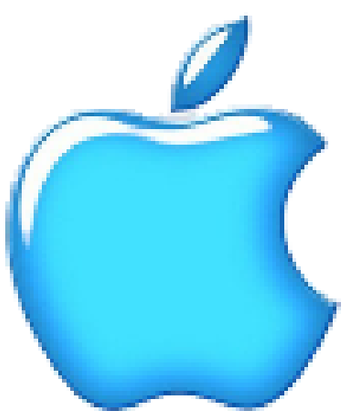	

2.

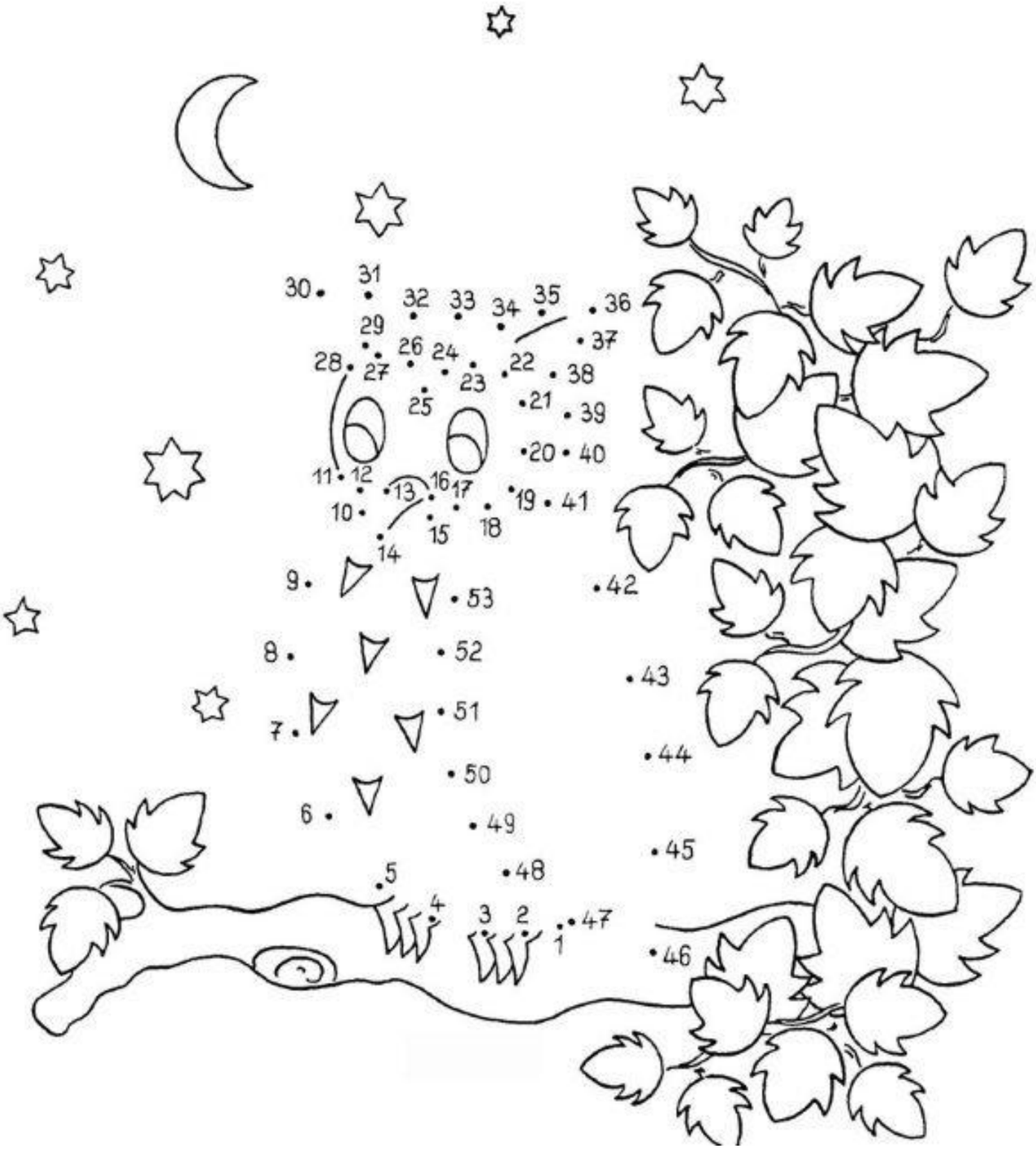

Une los puntos para encontrar la figura y luego coloréala

3. Escribe que es el Sistema Operativo de un dispositivo y para qué sirve.

_____

_____

_____

_____

_____

_____

_____

_____