TRANSVERSALIDAD MATEMÁTICAS

1 Forma dos conjuntos según las características de sus elementos.

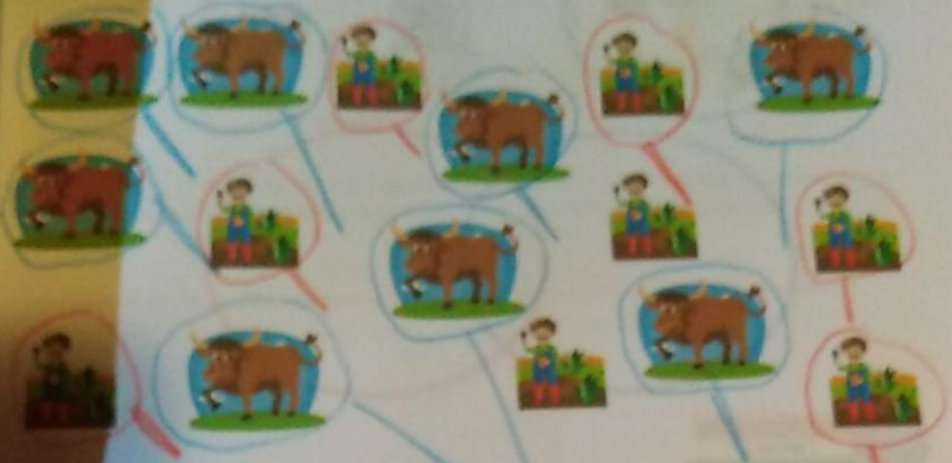

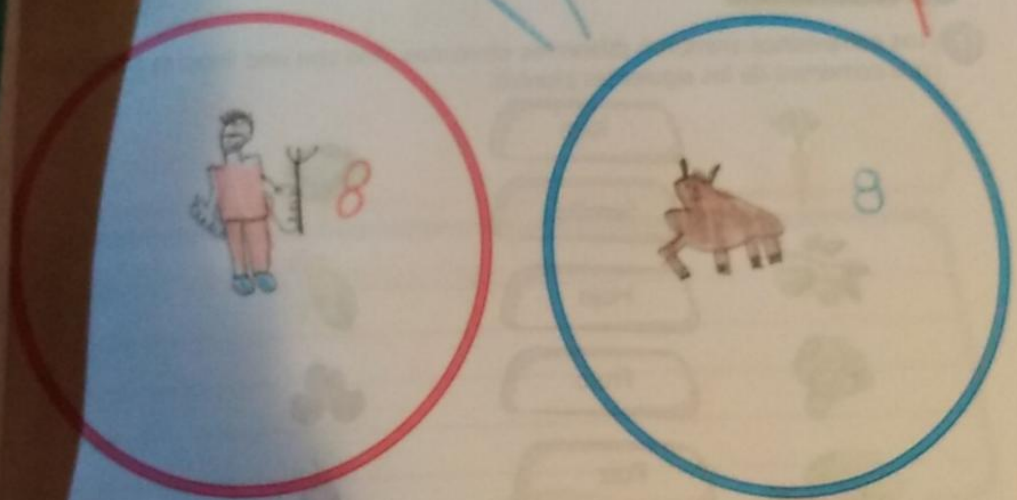

2 Realiza la intersección de los siguientes conjuntos

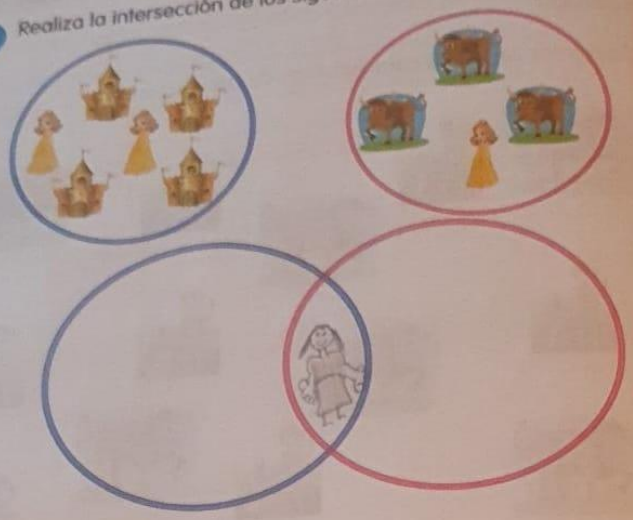

TRANSVERSALIDAD CON LAS CIENCIAS NATURALES

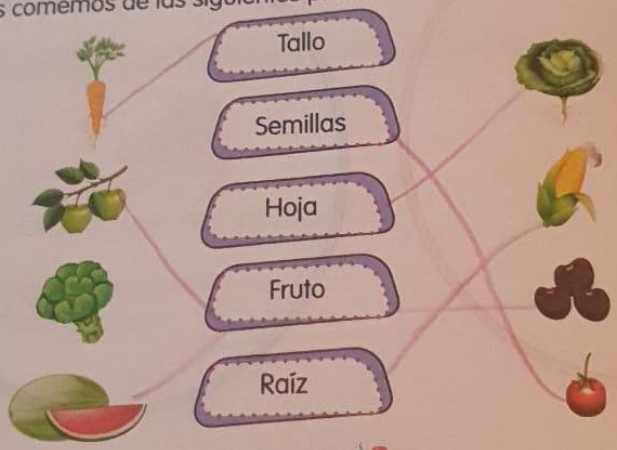

1 Los campesinos siembran diferentes alimentos, une con una línea la parte que nos comemos de las siguientes plantas: