22 de Julio del 2021

Nombre: Julian Mateo Reina D

QUIZ

1. Escribir como se lee, Representar graficamente, y que clase es

1) $\frac{5}{5}$

2) $\frac{12}{7}$

3) $\frac{9}{15}$

4) $\frac{13}{4}$

5) $\frac{8}{10}$

Solución

1.

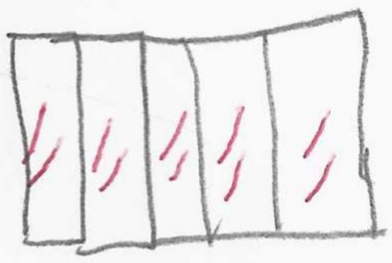

Cinco quintos

- Fracciones unidad

2).

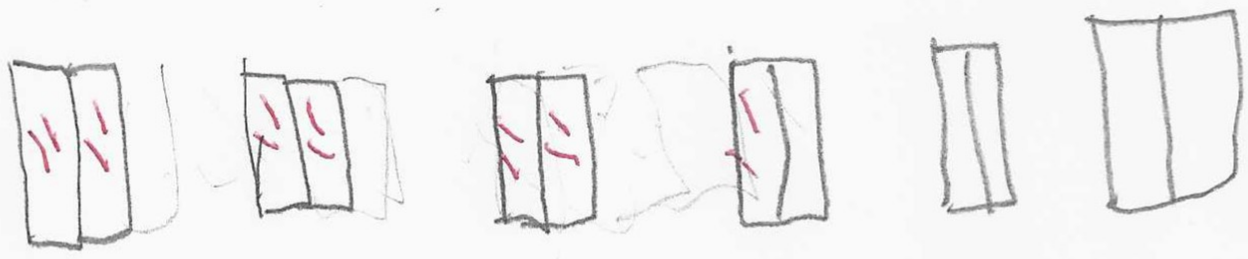

Doce septimos

- Fracciones Impropias

3).

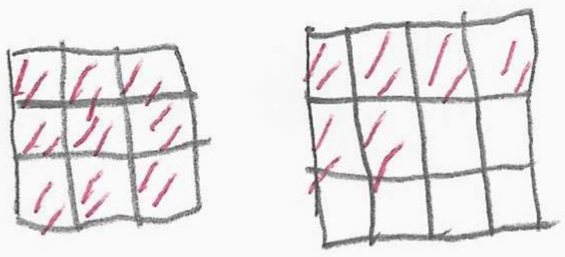

Nueve quinceavos

- Fracciones impropias

4) • Trece cuartos

• 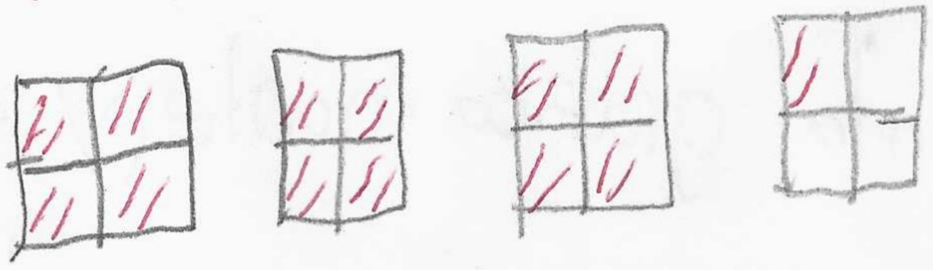

• fracción impropia

5 • Ocho decimos

• 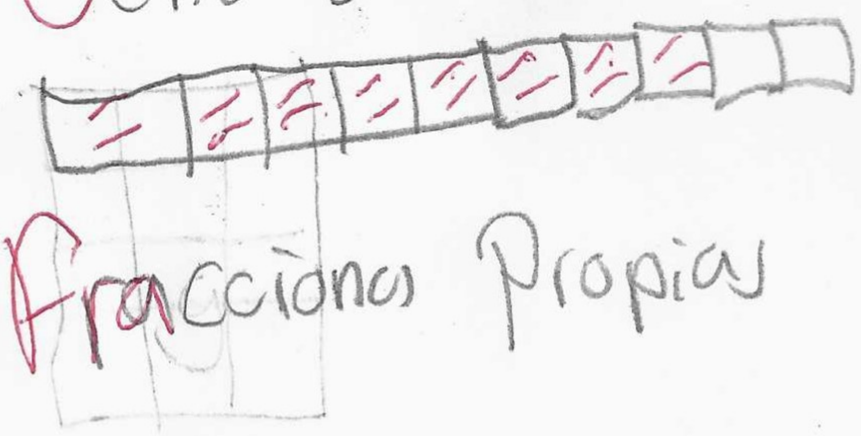

• fracciones Propias